Prénom : _____ Date : _____

CM1

Espace et géométrie : Les solides

Reproduire, construire le patron d'un polyèdre.

Fiche d'exercices

Exercice 1

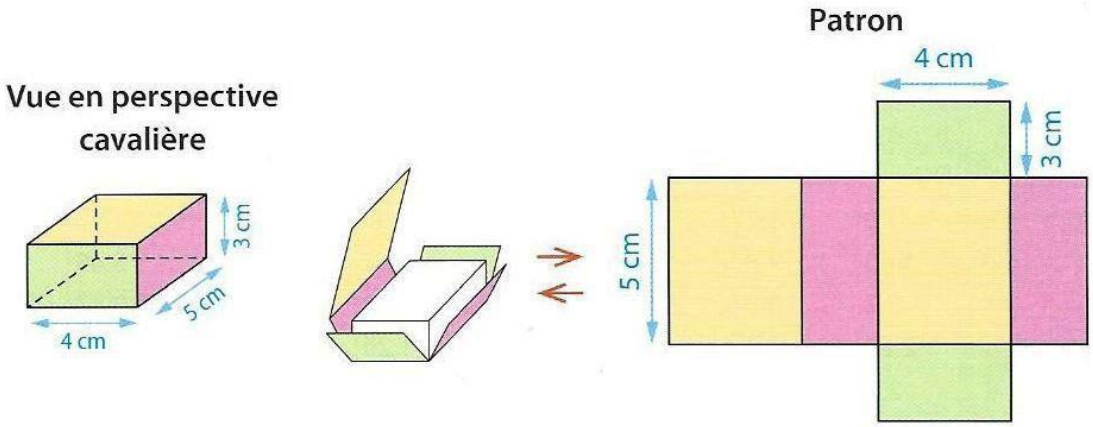

: Réalise le patron de ce pavé droit.

Exercice 2

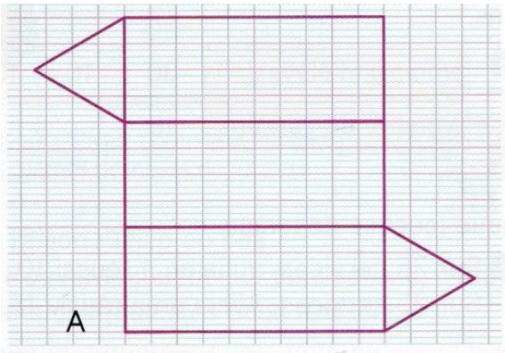

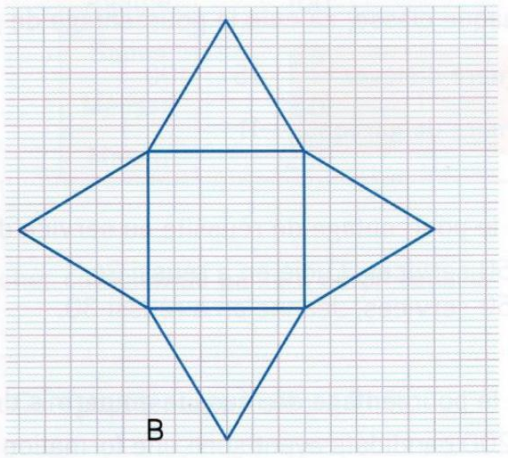

: Reproduis ces deux patrons de solides, puis **découpe-les** et **construis-les. Quels solides obtiens-tu ?**

Exercice 3

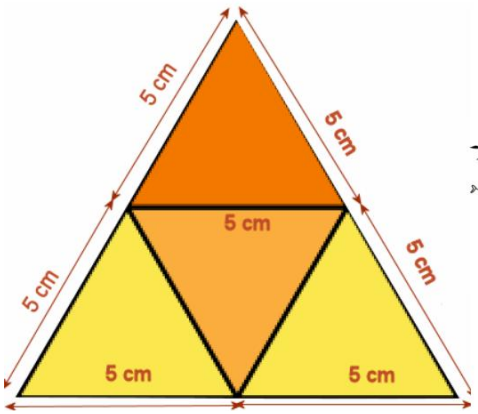

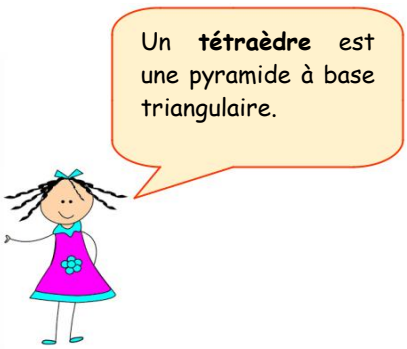

: Reproduis ce patron, puis **découpe-le** et **plie-le** pour construire un tétraèdre.

Exercice 4

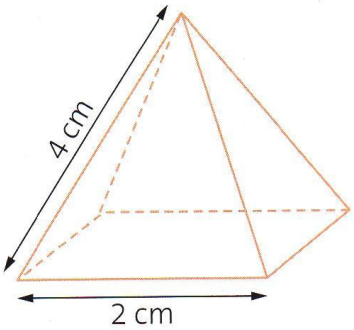

: Trace le patron correspondant à cette pyramide, puis **découpe-le** et **plie-le** pour la construire.