Je consolide mes connaissances

1

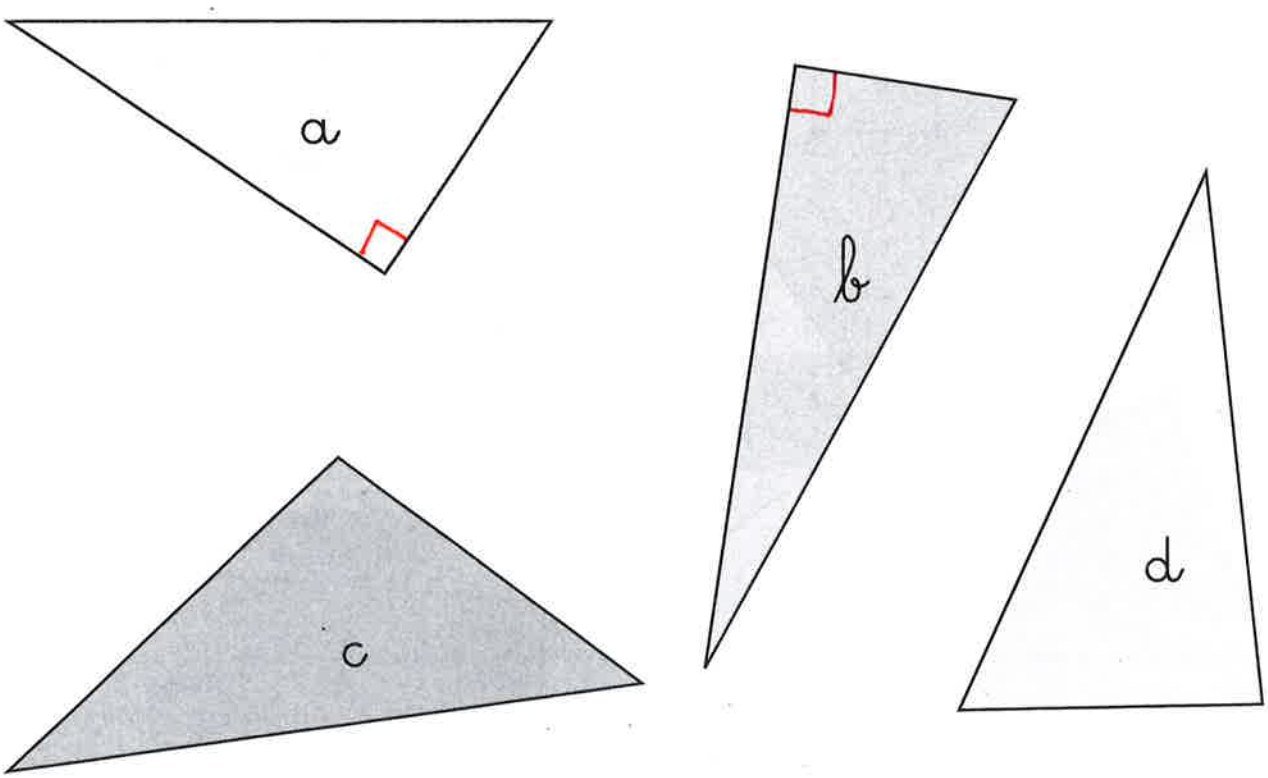

Quels sont les triangles rectangles ? a, b.
Utilise un gabarit d'angle droit et **marque** les angles droits en **rouge**.

2

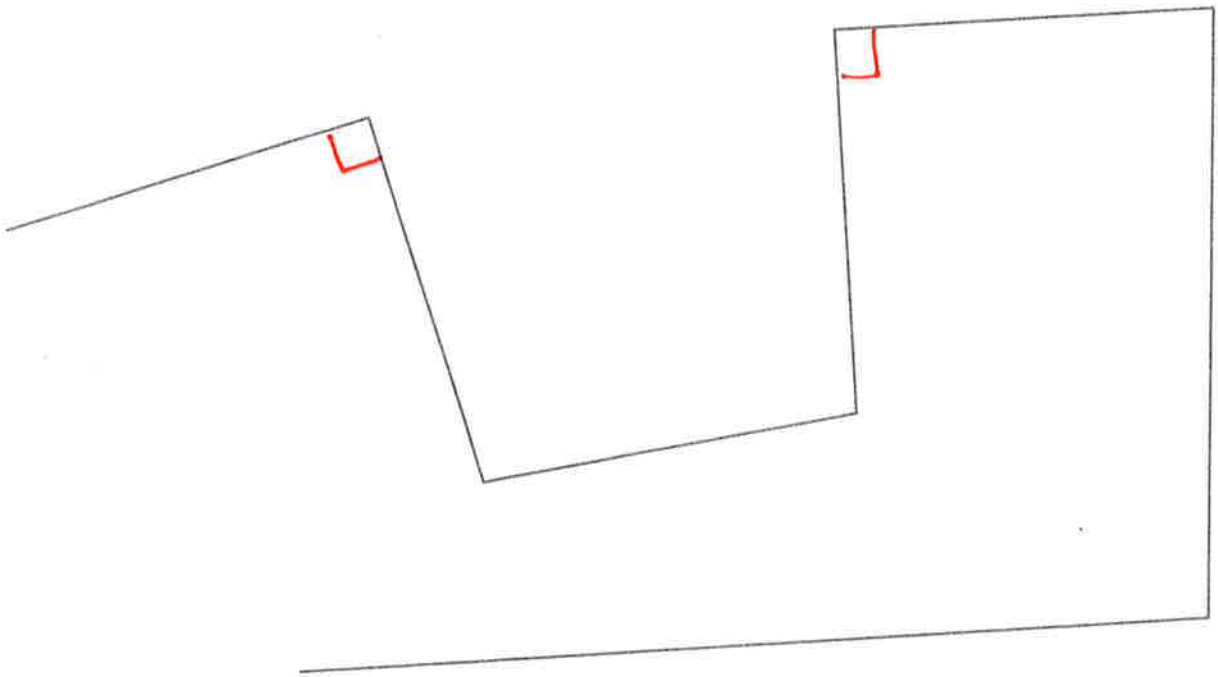

Utilise un gabarit d'angle droit.
Trouve les angles droits et marque-les en **rouge**.